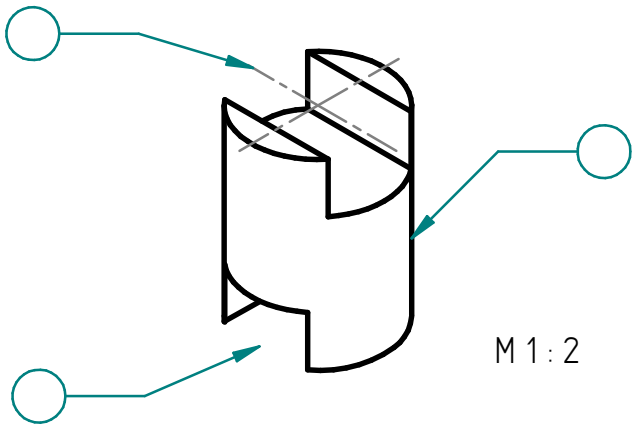

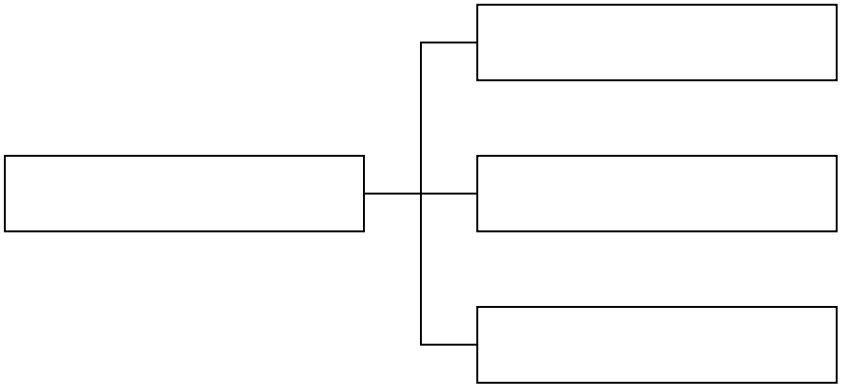

Aufgabe:
Ein zylindrisches Werkstück ist im Maßstab 1 : 2 abgebildet. Analysiere die Objekte des 3D-Modells mit einem Objektbaum und beschreibe sie mit Objektkarten.
Erzeuge das 3D-Modell und leite ein 2D-Dreitafelbild mit Raumbild ab.

Grundlagen des Computer Aided Design		Schnitte am Zylinder in 3D	Nr.
AB 242-13	Datum:	Name:	Kl.

SOLID EDGE ACADEMIC COPY